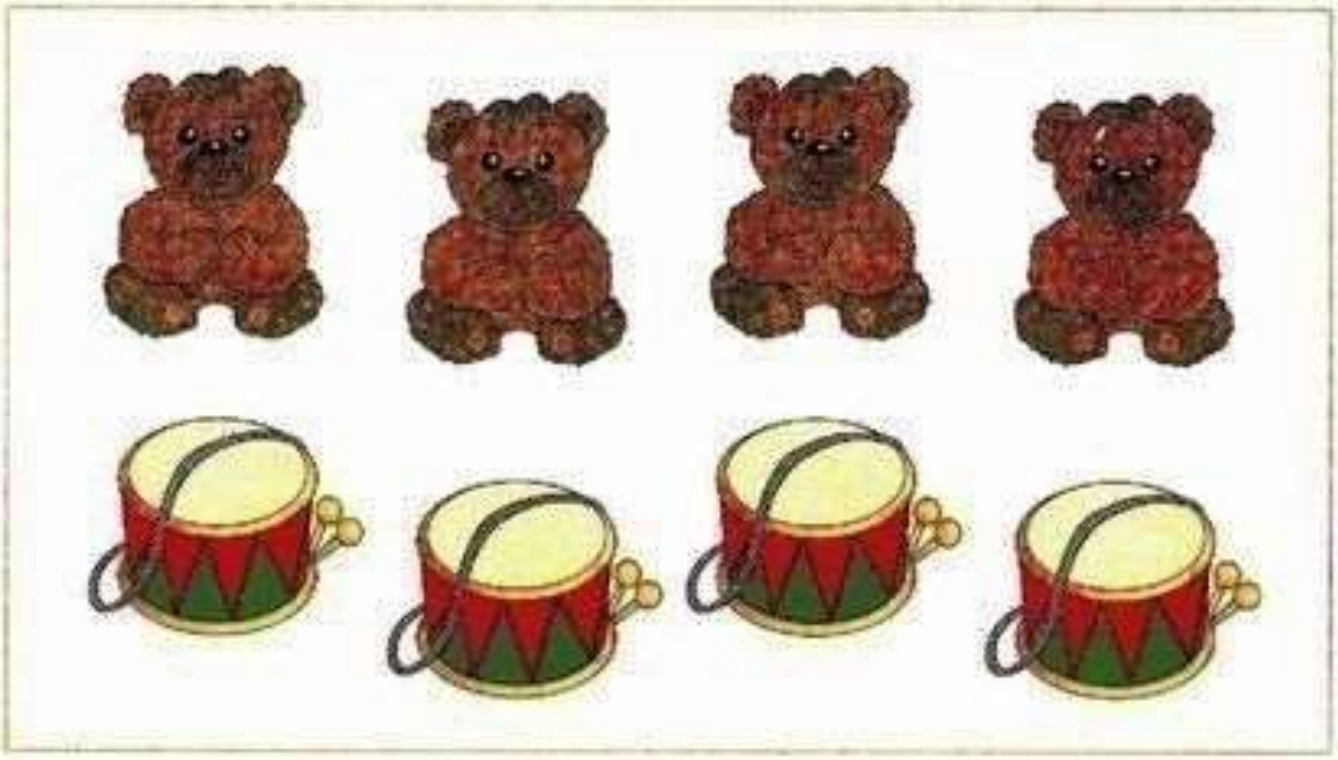

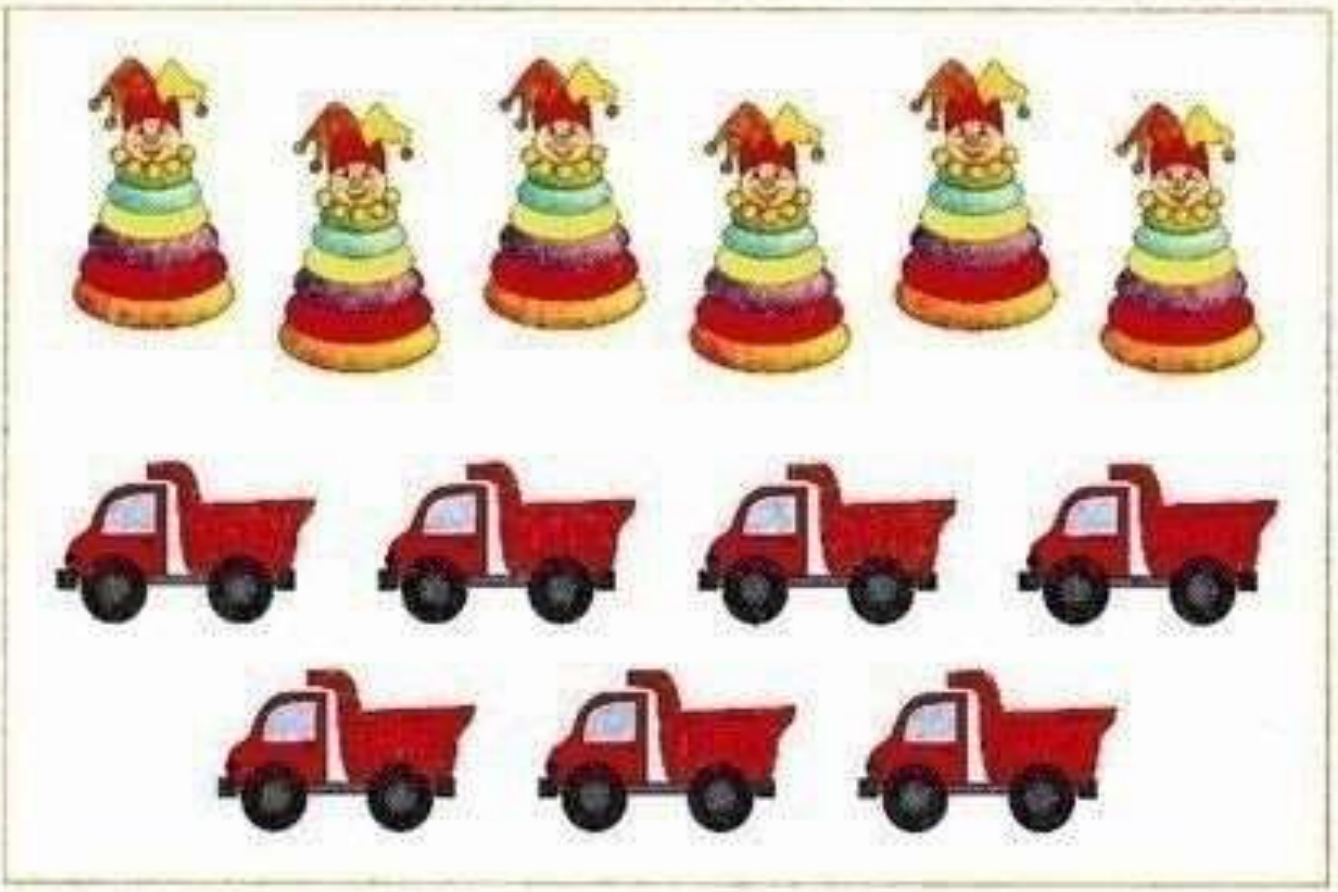

Сравни количество предметов в каждой рамочке.
Чего больше, а чего меньше? На сколько?
Что нужно сделать, чтобы игрушек было поровну?

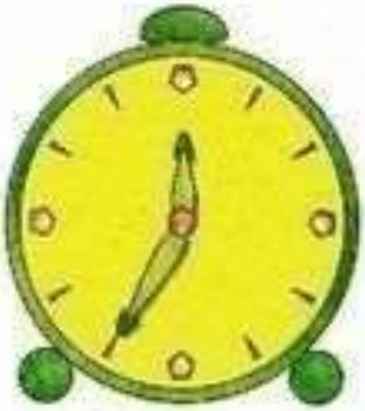

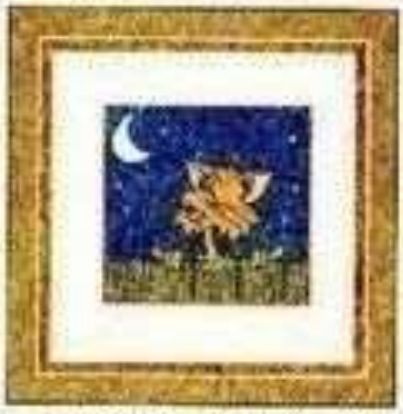

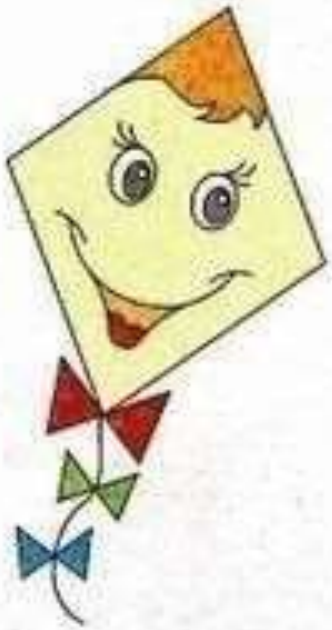

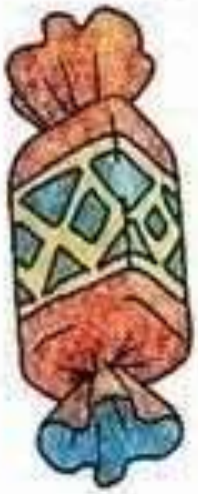

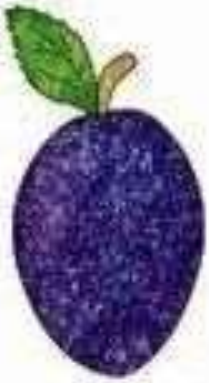

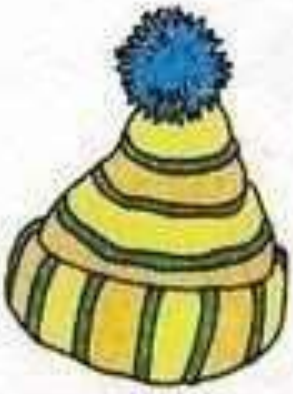

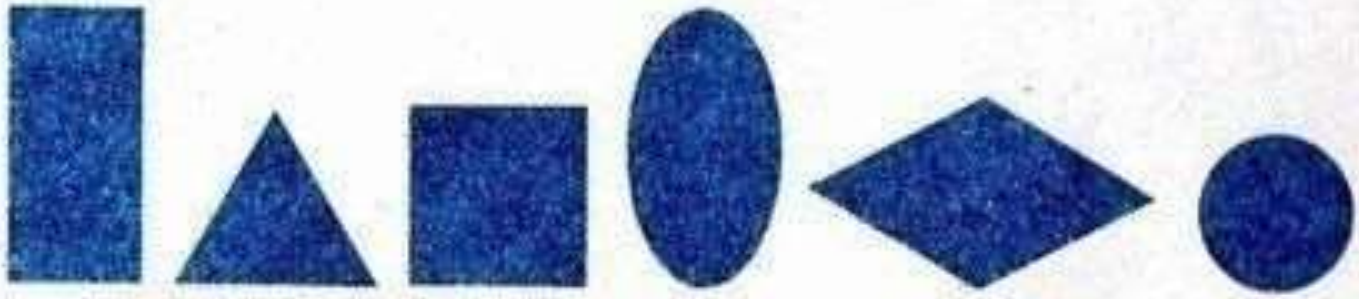

На какие геометрические фигуры похожи эти предметы?

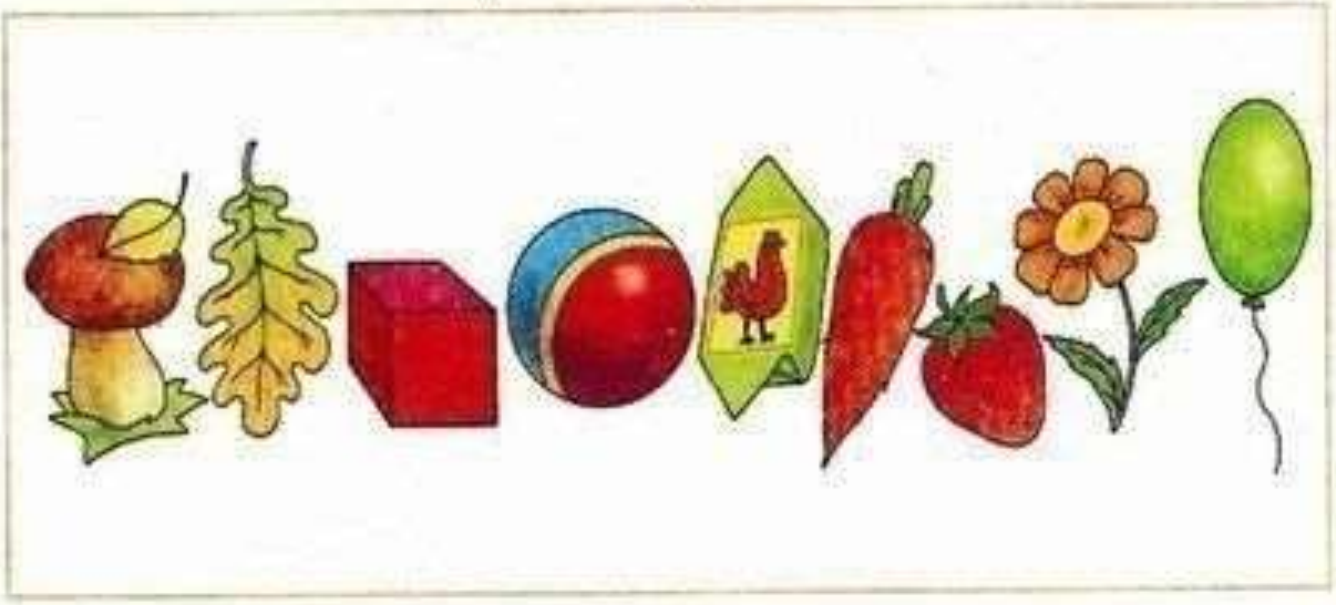

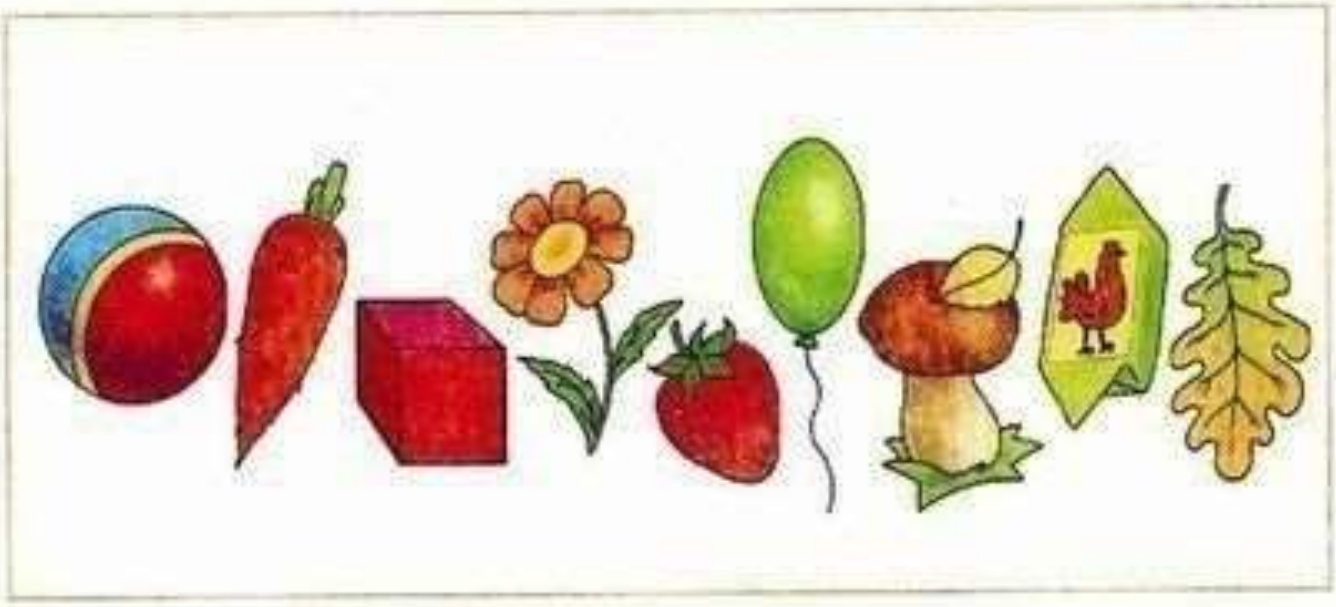

Посчитай, сколько предметов в верхней и нижней рамочках. Какой по счёту мяч в каждом ряду? Какой гриб, конфета, шарик?

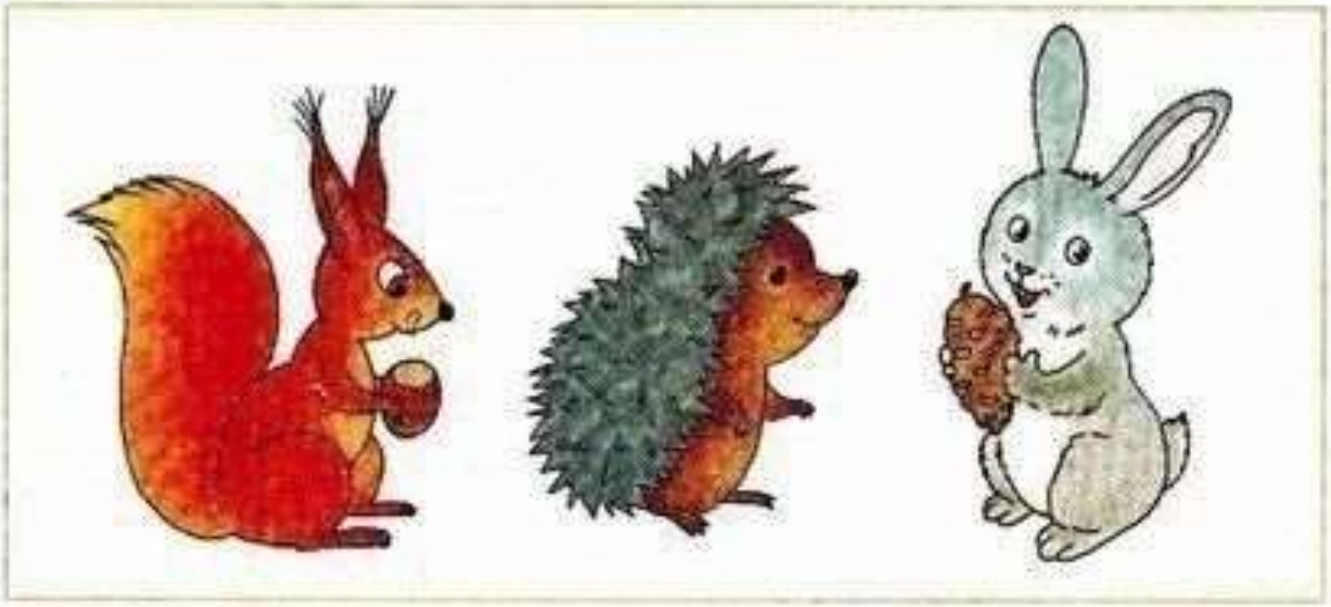

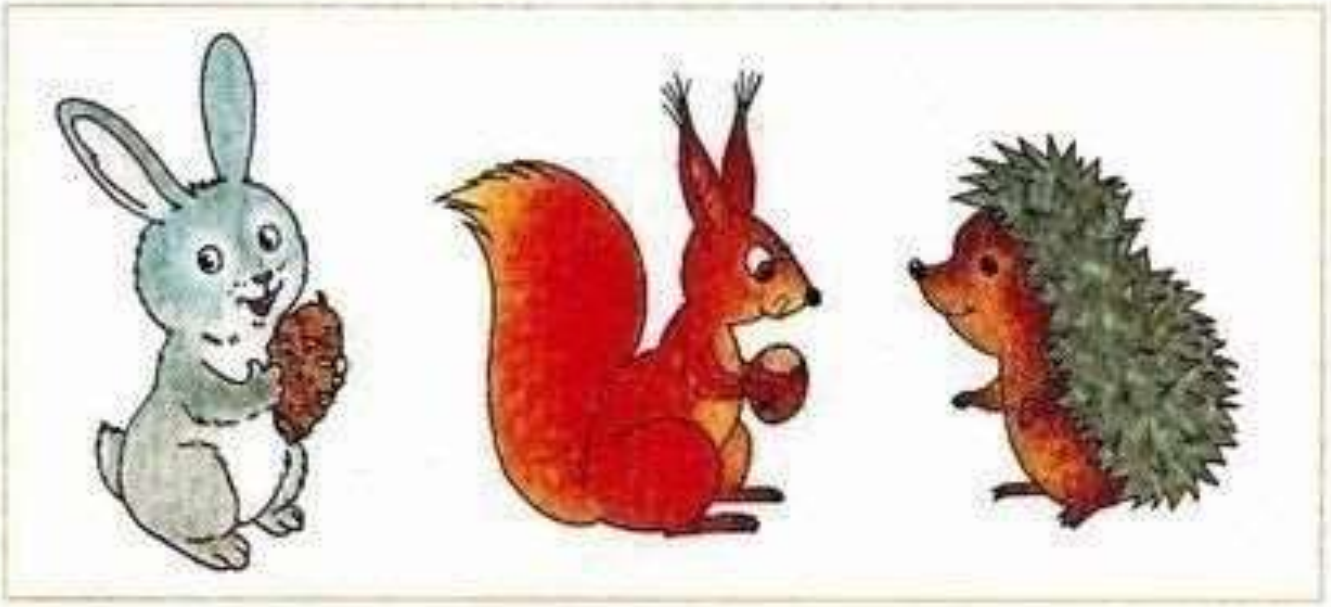

Назови, кто находится в середине,
кто — справа, кто — слева?

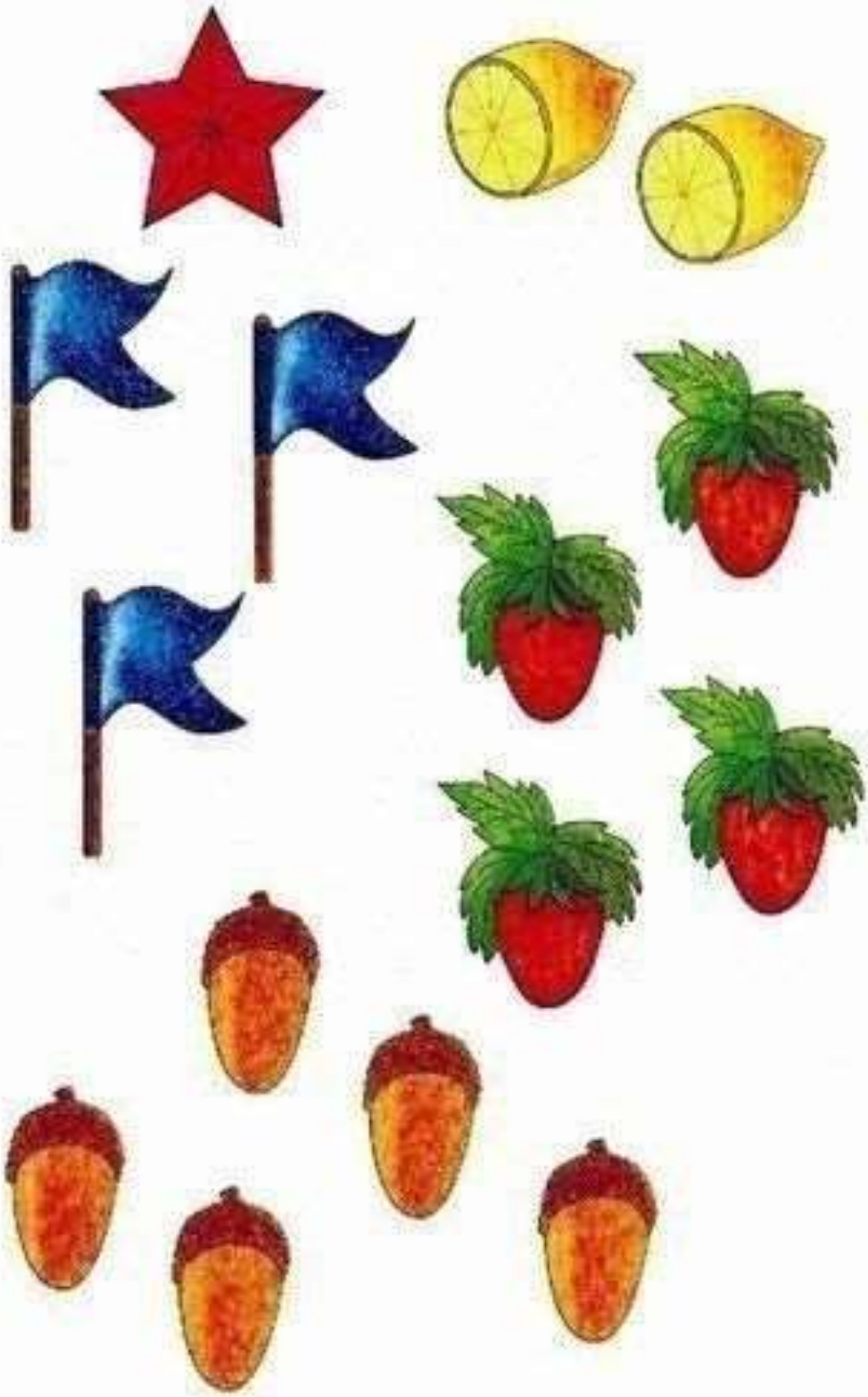

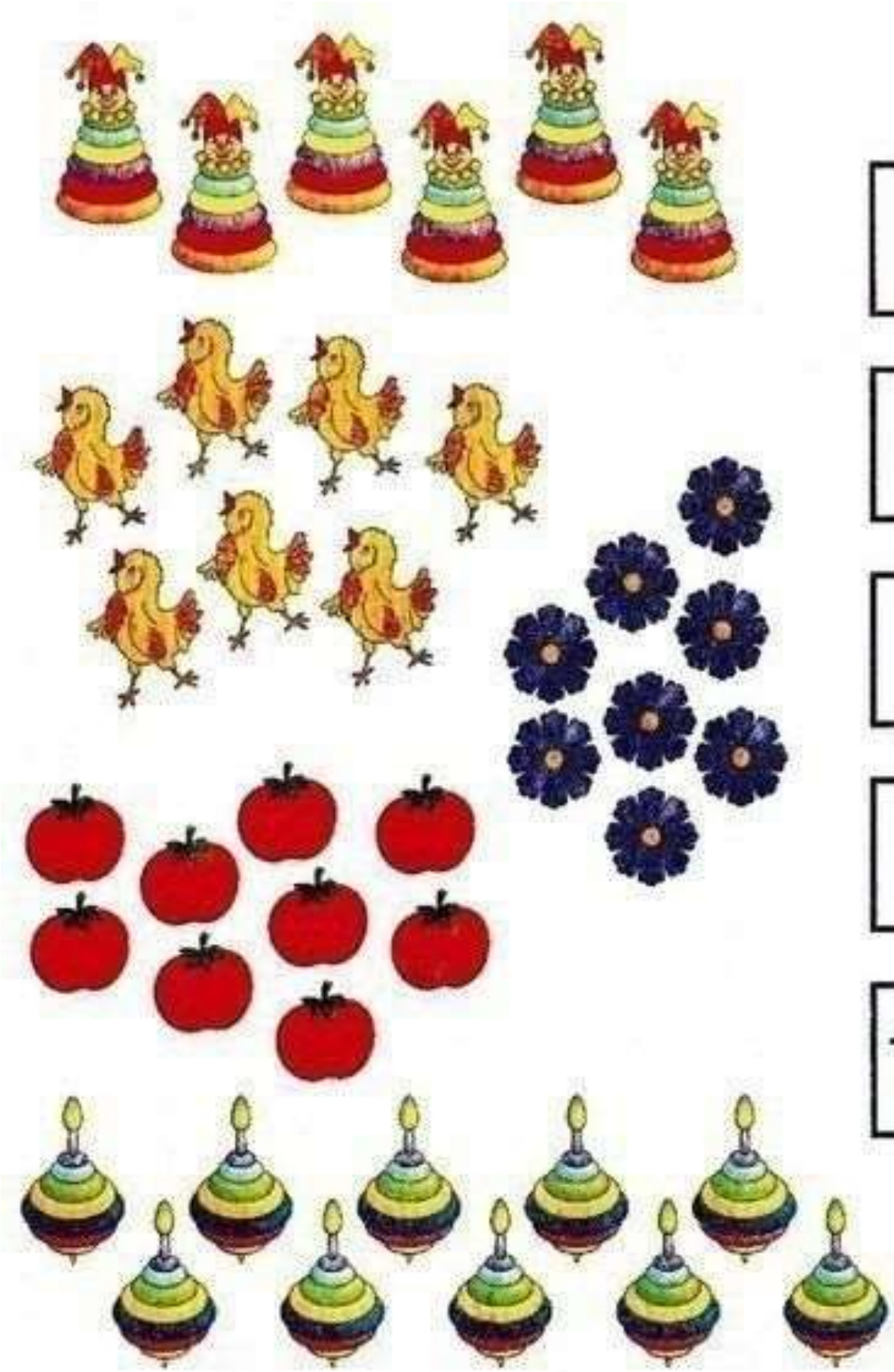

Посчитай предметы в каждой группе.
Подбери соответствующие числа.

0

1

2

3

4

5

6

7

8

9

10

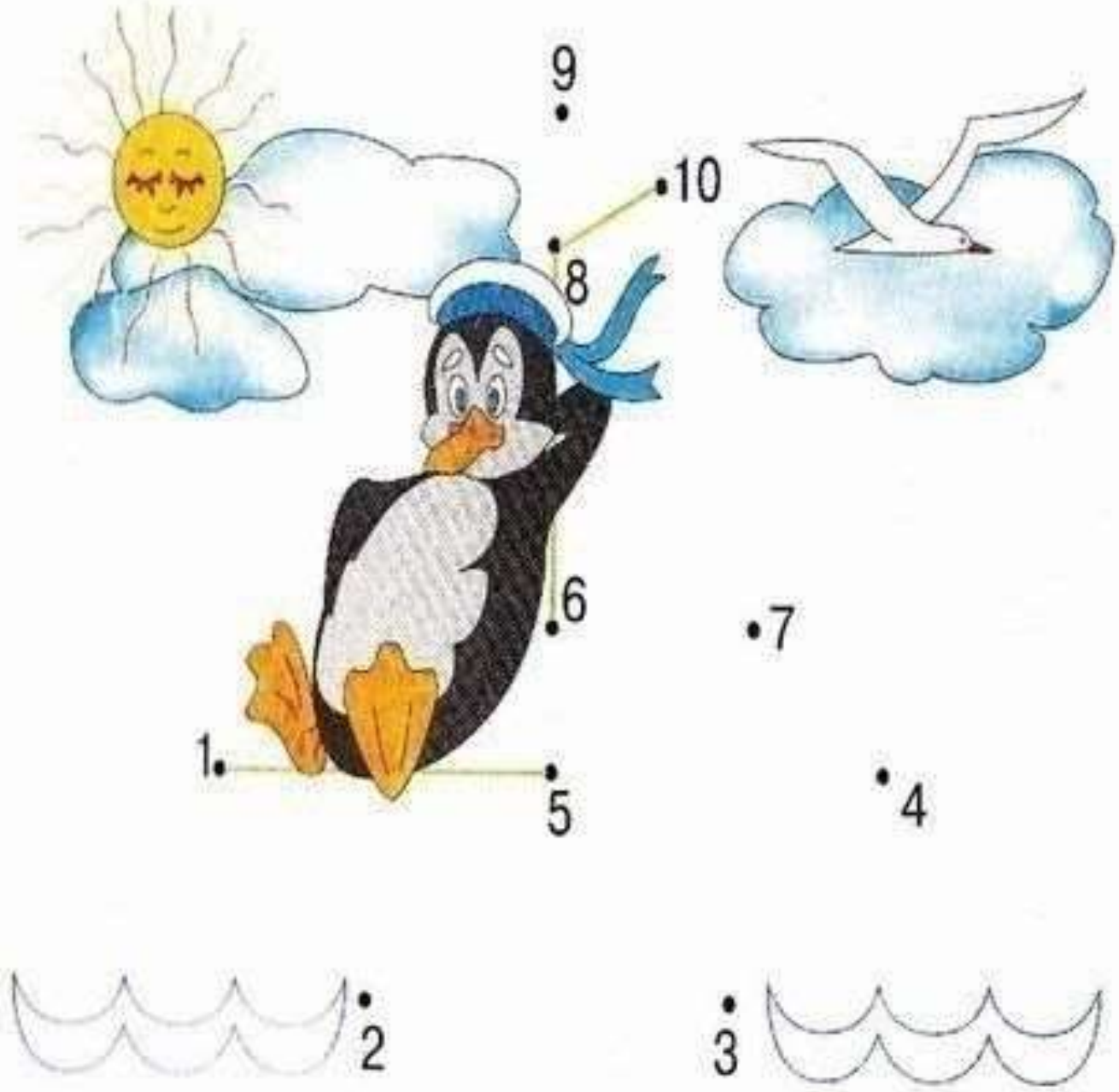

Посчитай от одного до десяти и соедини точки в правильной последовательности. В пустых квадратиках запиши цифры в обратном порядке.

10									1